前期日程

平成 24 年度　専門適性検査

（工学部　デザイン学科）

解　答　例

問題Ⅰ

【出題意図】

ある物理条件から導き出される形を想像し、さらにそこにある法則を発見して正確に描き出すことで、空間把握能力と論理的思考能力を問う。

解答欄１

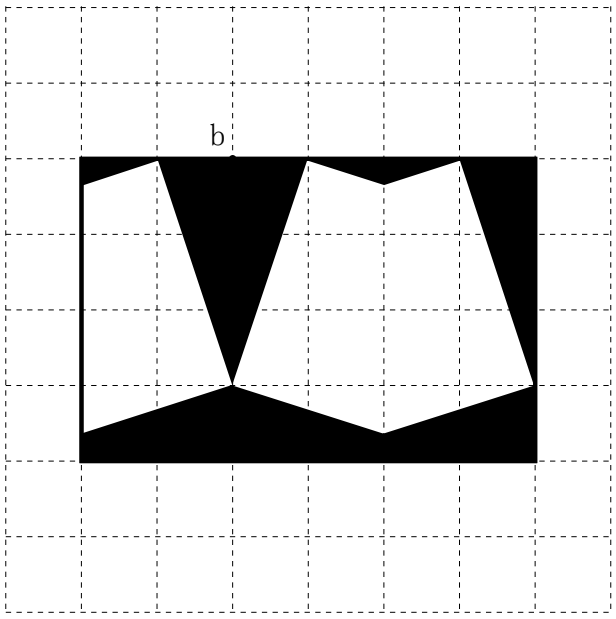

解答欄２

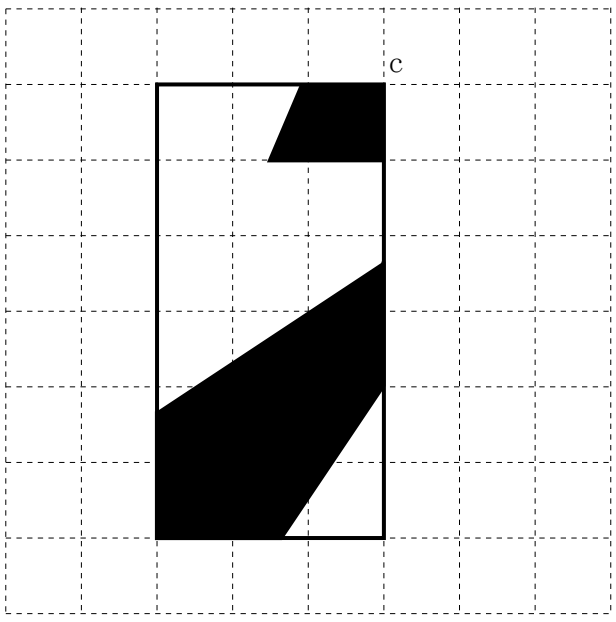

前期日程

平成 24 年度　専門適性検査

（工学部　デザイン学科）

解　答　例

問題Ⅱ

【出題意図】

三面図から導き出される形を想像し、指定された角度から見た見取り図として正確に描き出す立体把握能力を問う。

解答欄３

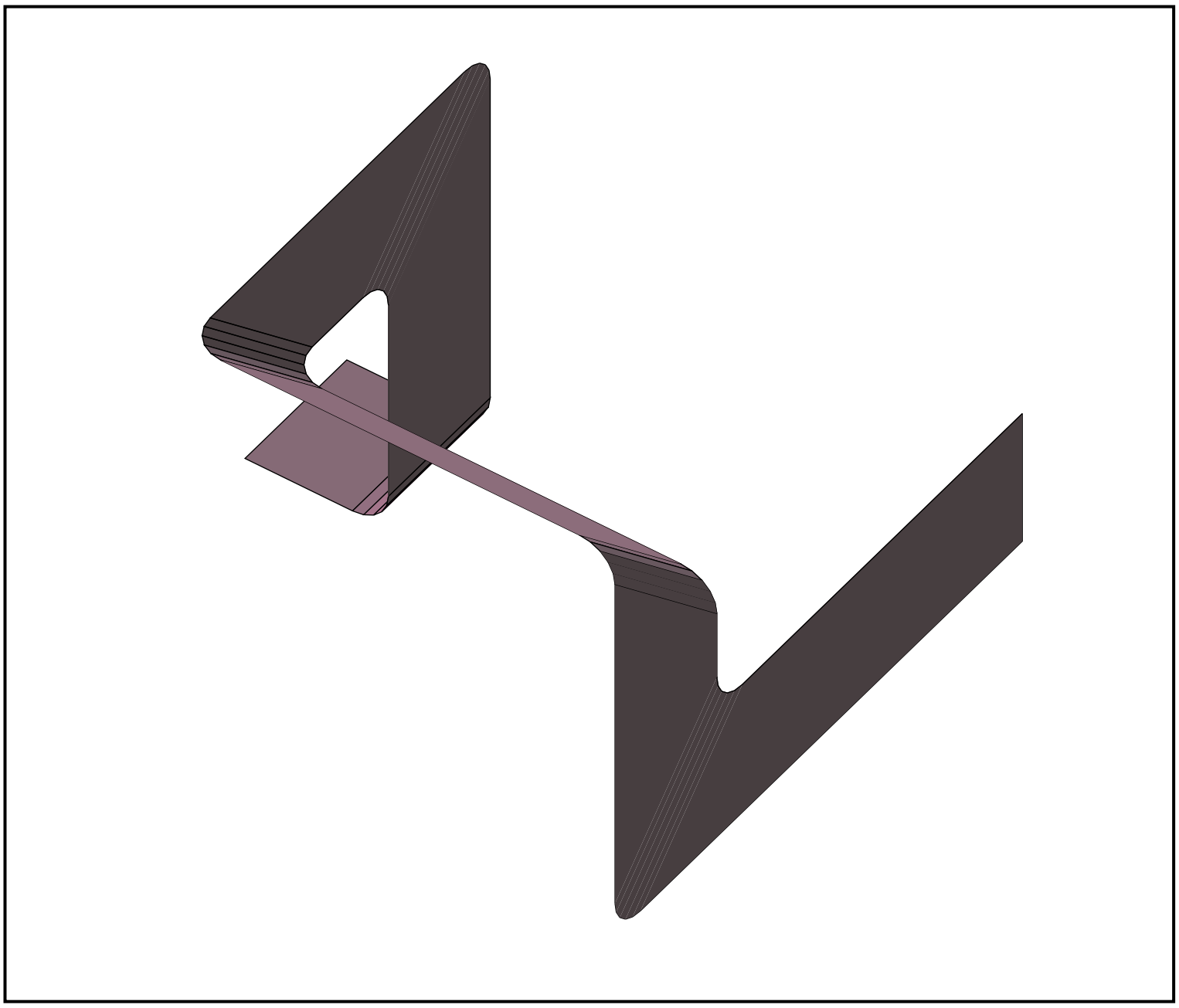

前期日程

平成 24 年度　専門適性検査

（工学部　デザイン学科）

解　答　例

問題Ⅲ

【出題意図】

記述内容を的確に理解し、それを的確な図として表現する能力を問う。

解答欄４

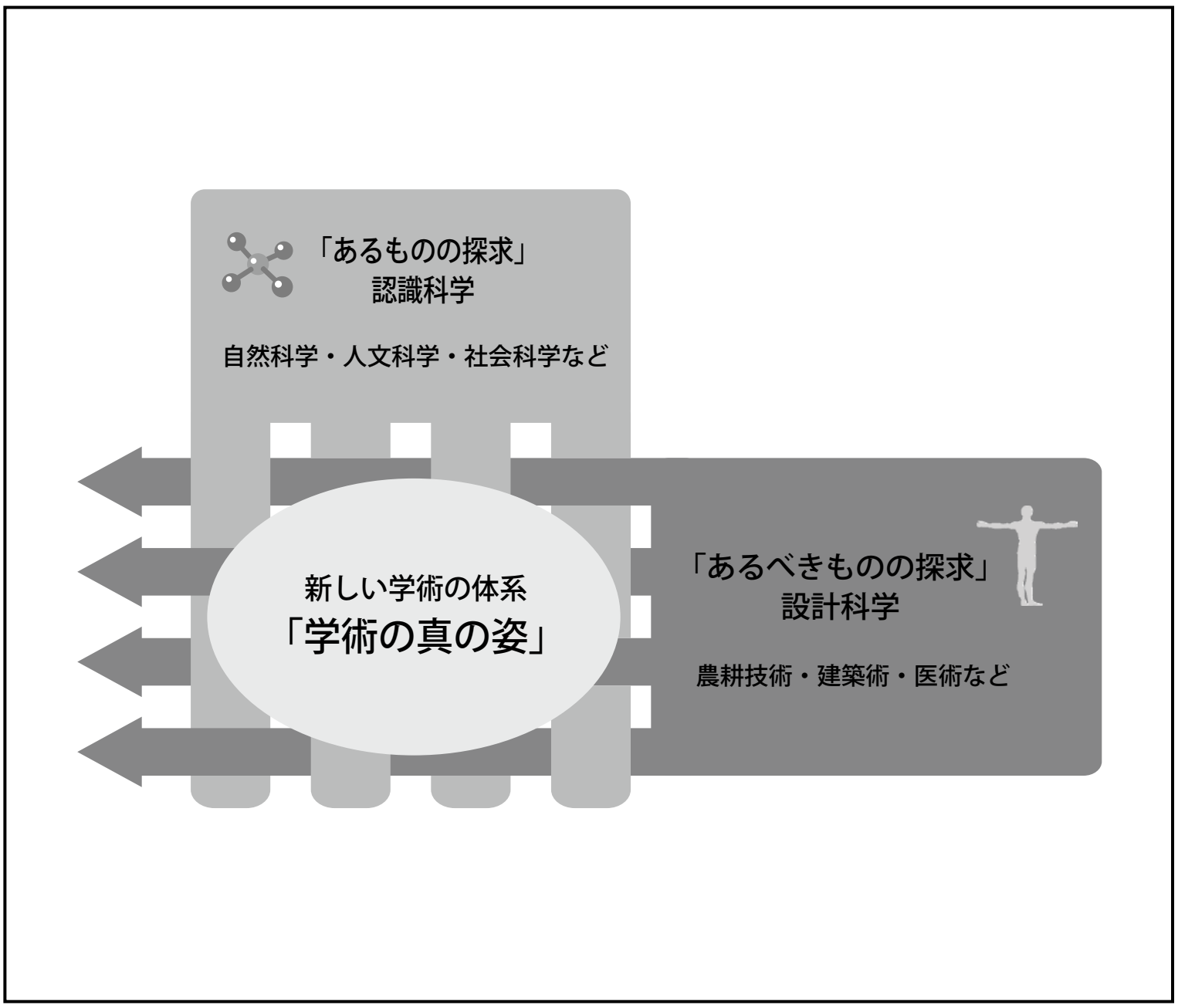

前期日程

平成 24 年度　専門適性検査

（工学部　デザイン学科）

解　答　例

問題Ⅳ

【出題意図】

記述に対する与条件から効果的な画面を発想し、それを表現する能力を問う。